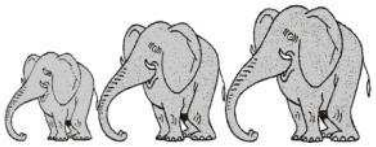

Les révolutions du XIXème siècle

⇨ *Visitons un centre industriel*

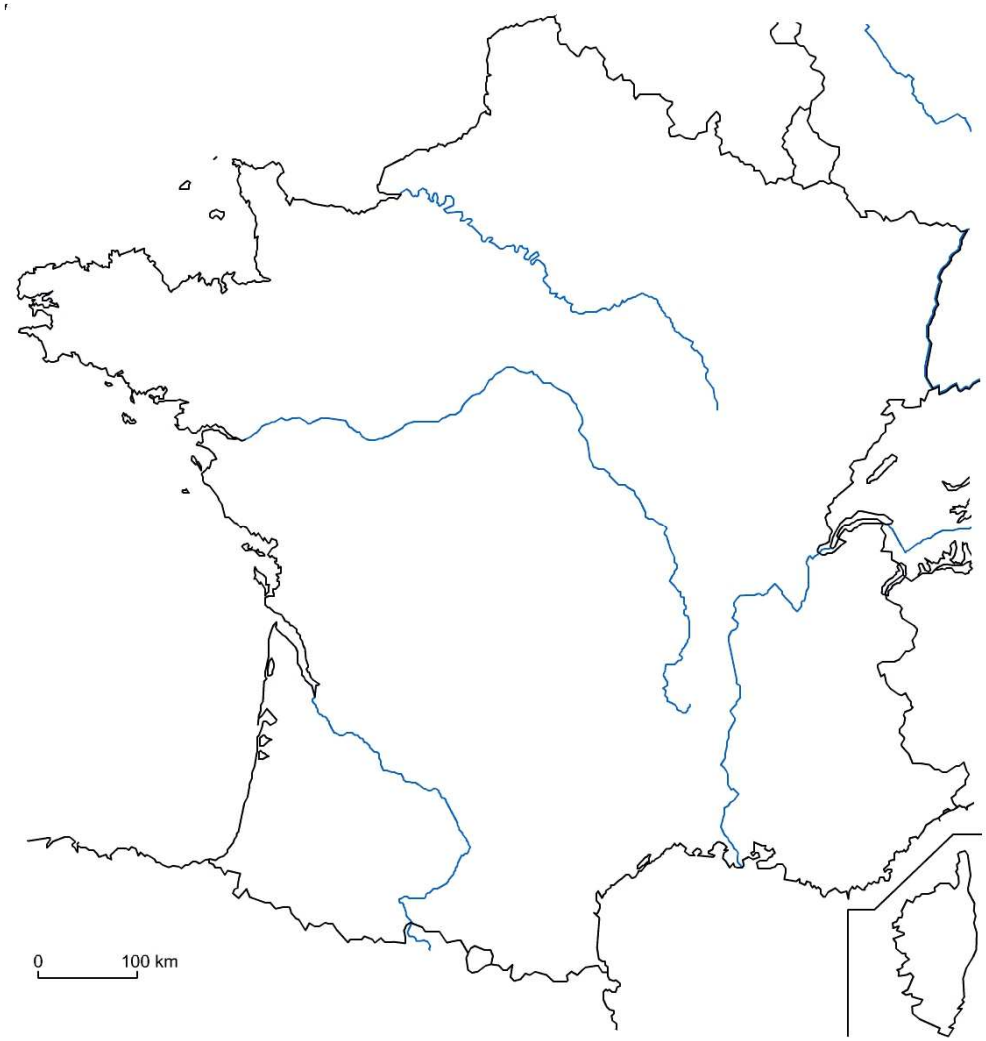

Pour bien comprendre ce qu'est la révolution industrielle, partons à la découverte d'un centre industriel…

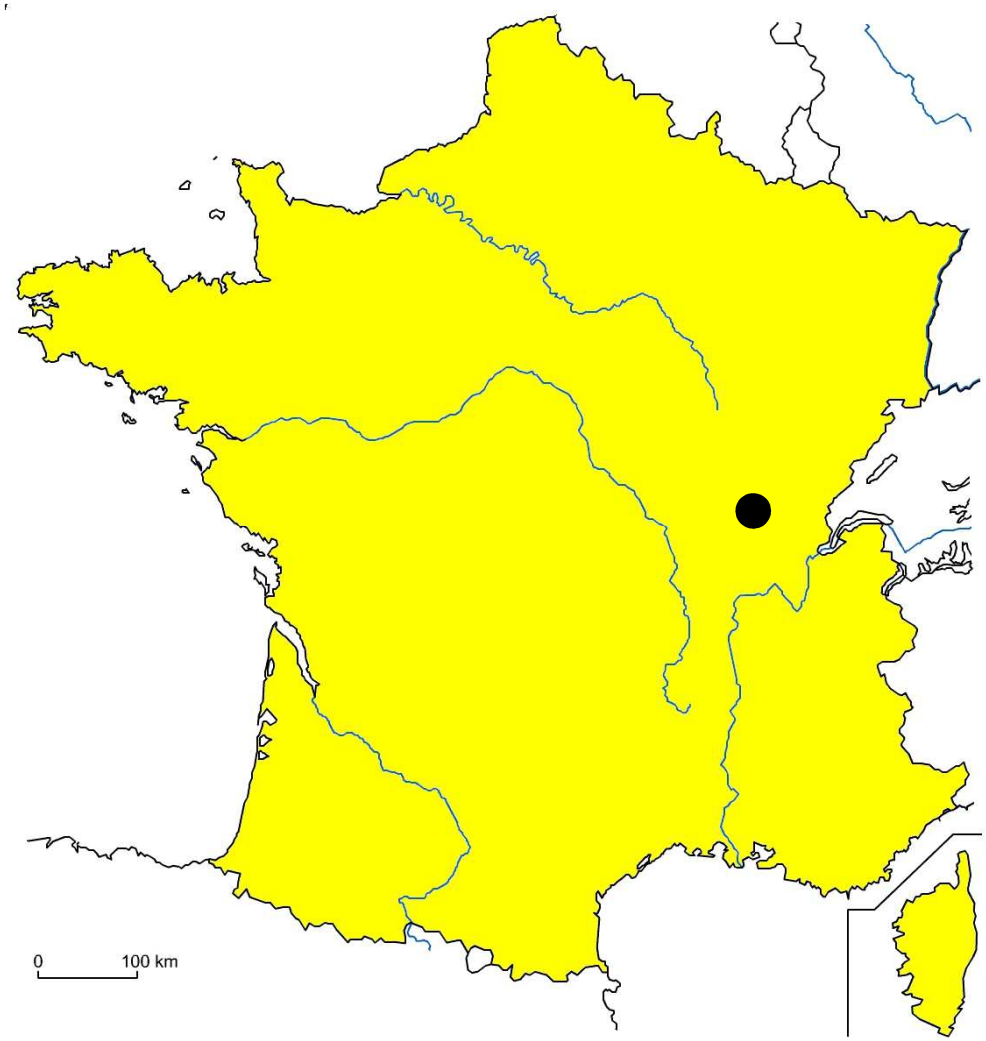

Pour bien comprendre ce qu'est la révolution industrielle, partons à la découverte d'un centre industriel…

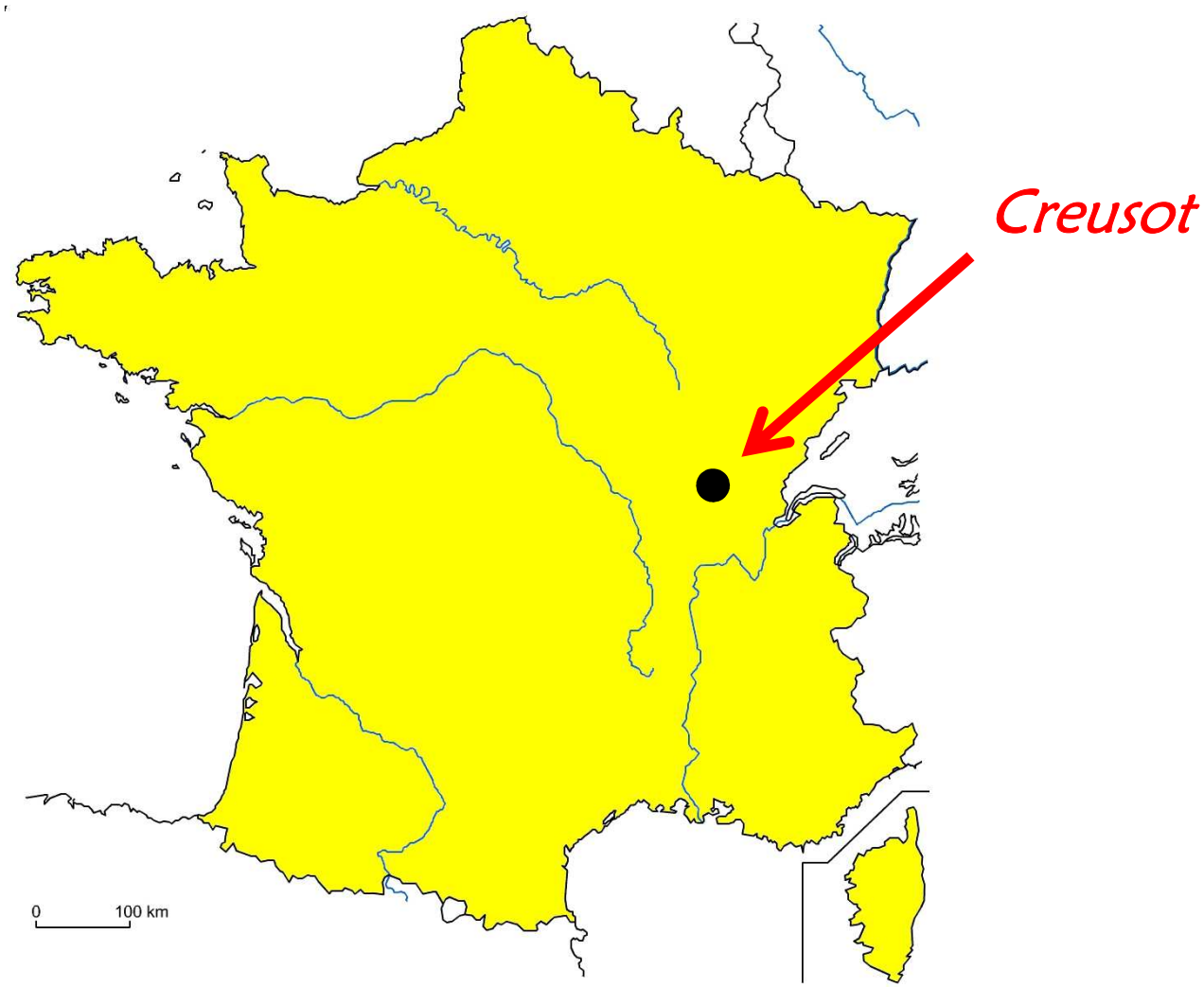

Il s'agit d'un des plus importants centres industriels du XIXème siècle, celui du Creusot.

Observons d'abord le village du Creusot.

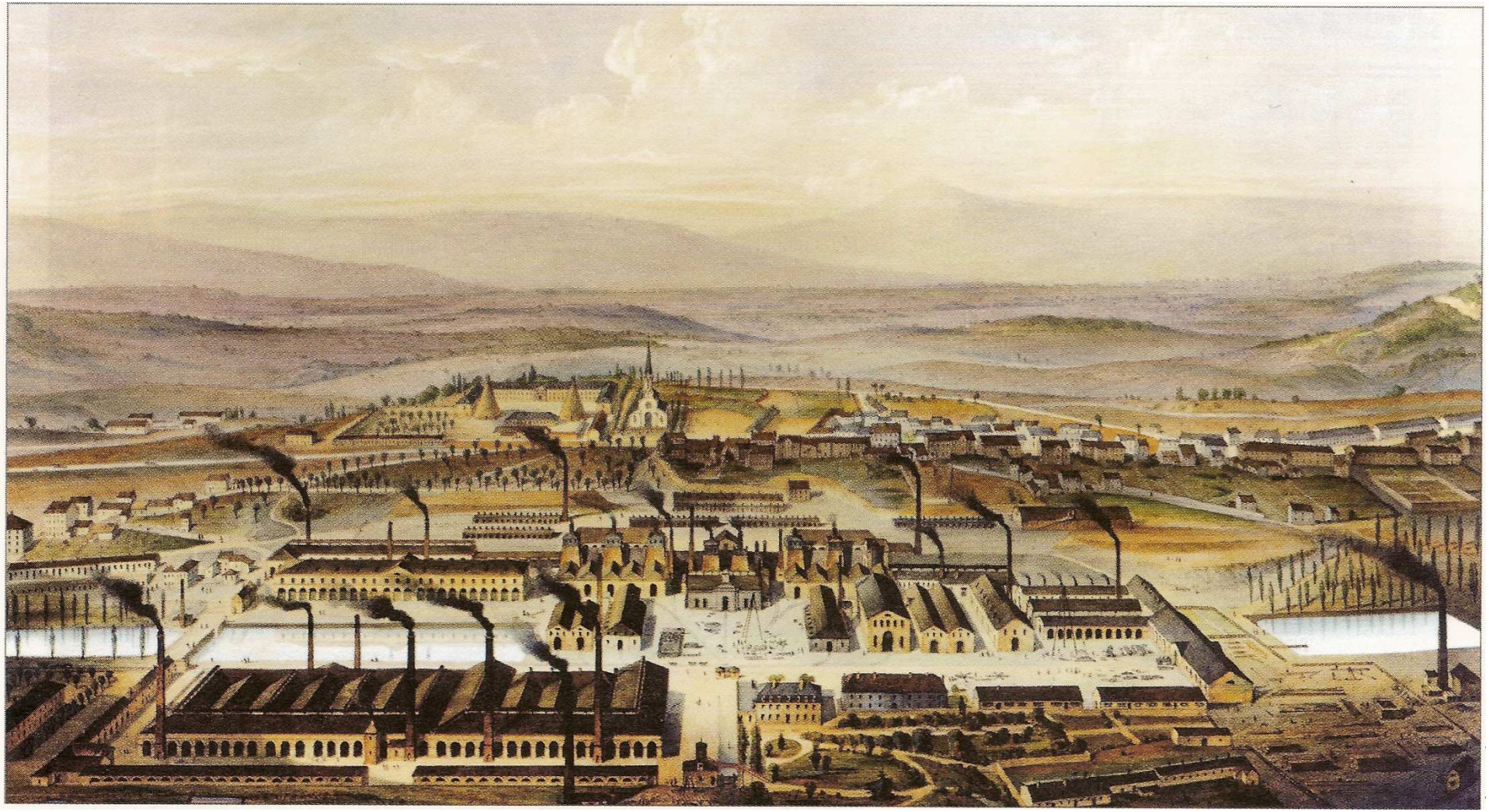

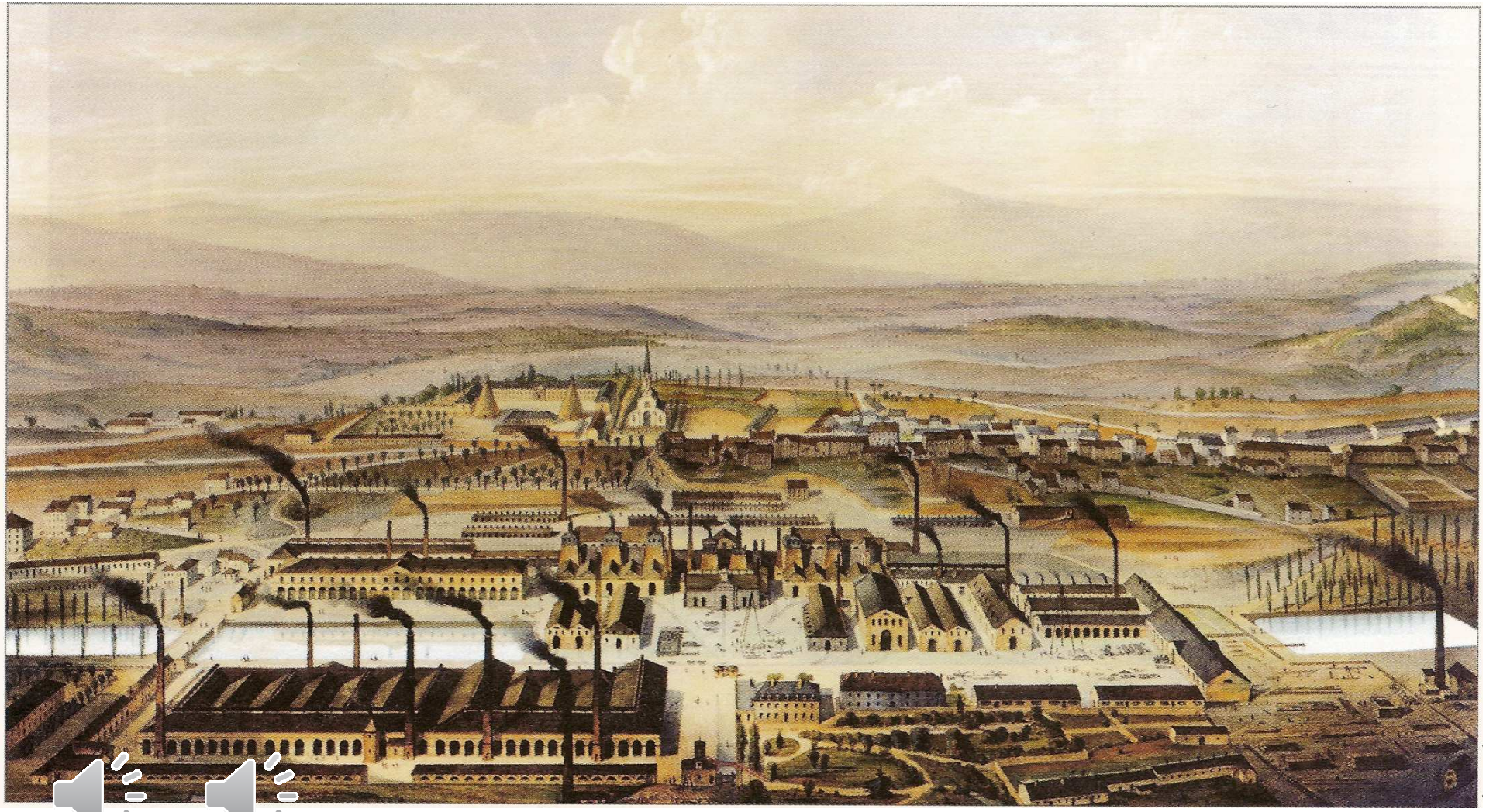

Ecoutons maintenant la description qui en est faite dans un manuel scolaire datant de 1877.

Dans le centre industriel du Creusot, on produisait donc… du fer et de la fonte.

Les hauts fourneaux servaient…
à faire fondre et ressortir le fer.
Pour faire tourner ses usines, on avait besoin de beaucoup de… charbon.

Voyons maintenant deux tableaux mettant en scène des ouvriers du Creusot.

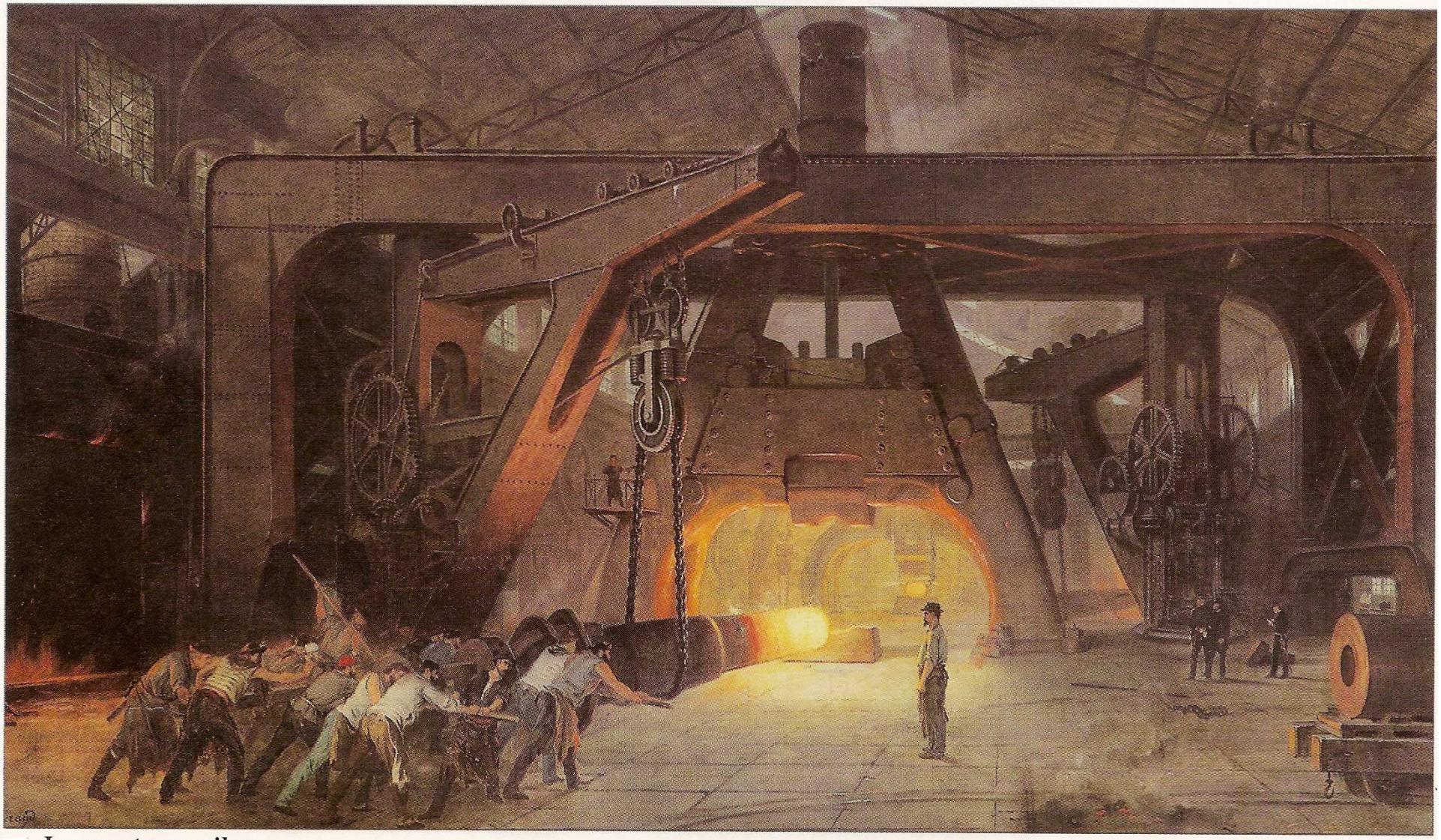

Le marteau-pilon.
Peinture de Joseph Fortuné Layraud, 1889.

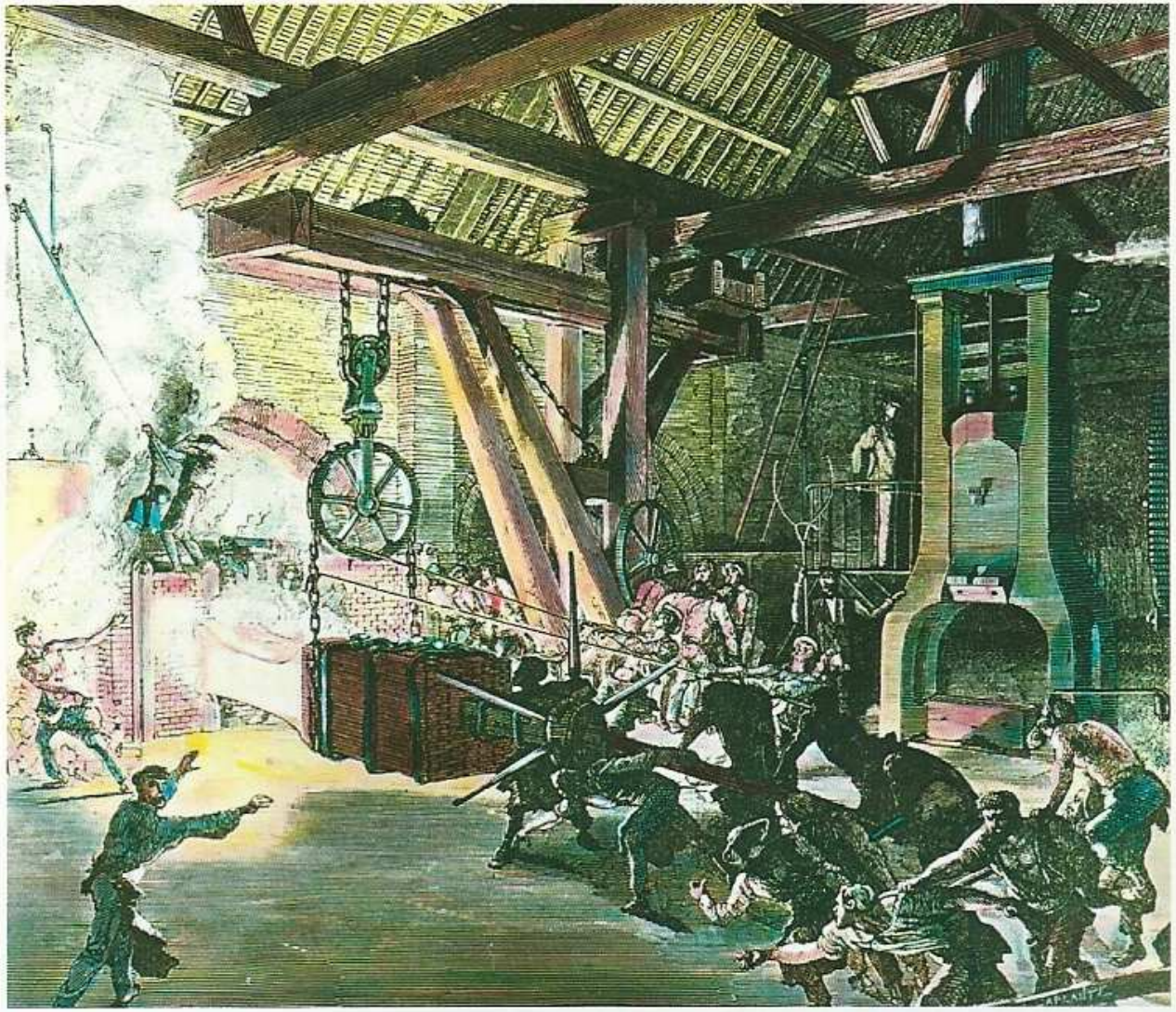

Voyons maintenant deux tableaux mettant en scène des ouvriers du Creusot.

ouvriers au travail dans une usine de fabrication de rails au Creusot, gravure, vers 1865 .

Pour fonctionner, les machines utilisées dans ces usines avaient besoin de charbon
La production augmenta donc très vite et les mines se multiplièrent.

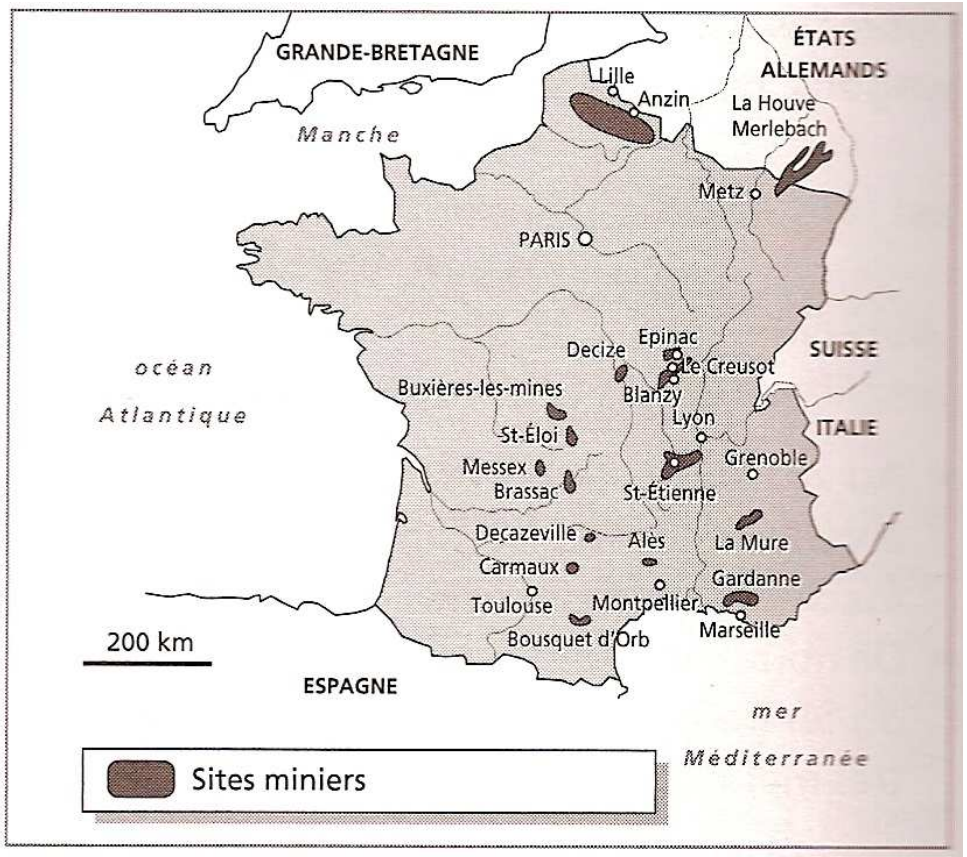

2 - Ressources de charbon au XIXème siècle.

Maintenant, à vous de jouer !

Histoire - *Les révolutions du XIXème siècle*

Réponds aux consignes suivantes en t'aidant des documents.

Document 1

a) Qu'est-ce qui permet d'identifier le bourg (la petite ville) ?

b) Qu'est-ce qui permet d'identifier les usines ?

c) Complète les flèches en écrivant les mots suivants au bon endroit : *bourg / campagne / usines.*

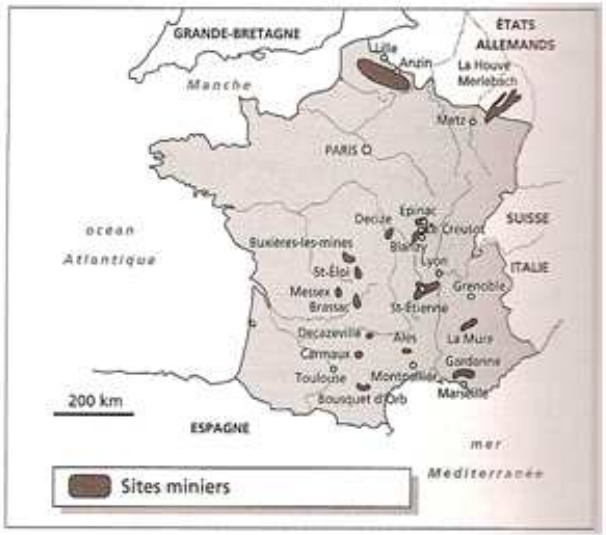

Document 2

d) Près de quelle grande ville se trouve la plus grande réserve de charbon ?

e) Dans quelle ville se situe la réserve de charbon la plus proche de Marseille ?

2 - Ressources de charbon au XIXème siècle.

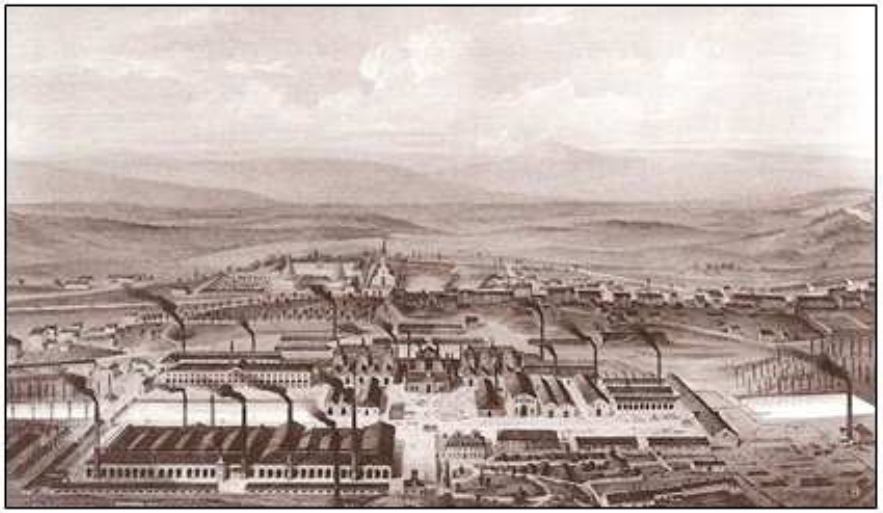

1 - Les ateliers du Creusot, 1847.

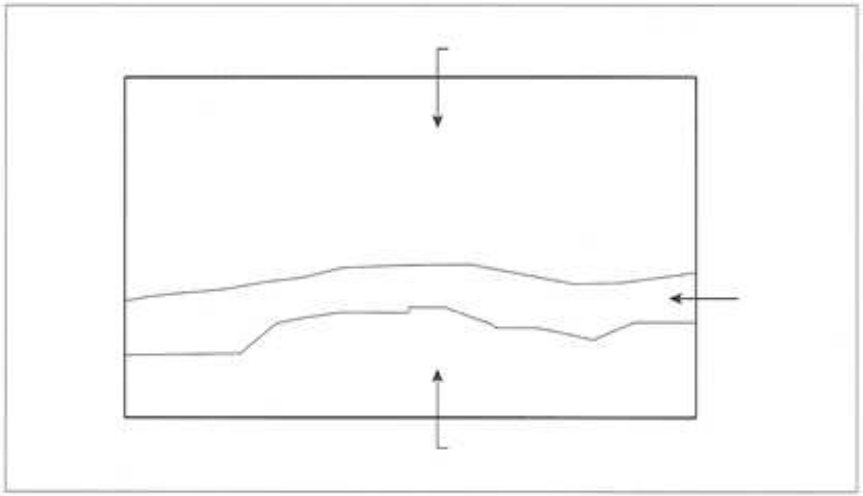

Corrigeons tout ça…

Correction

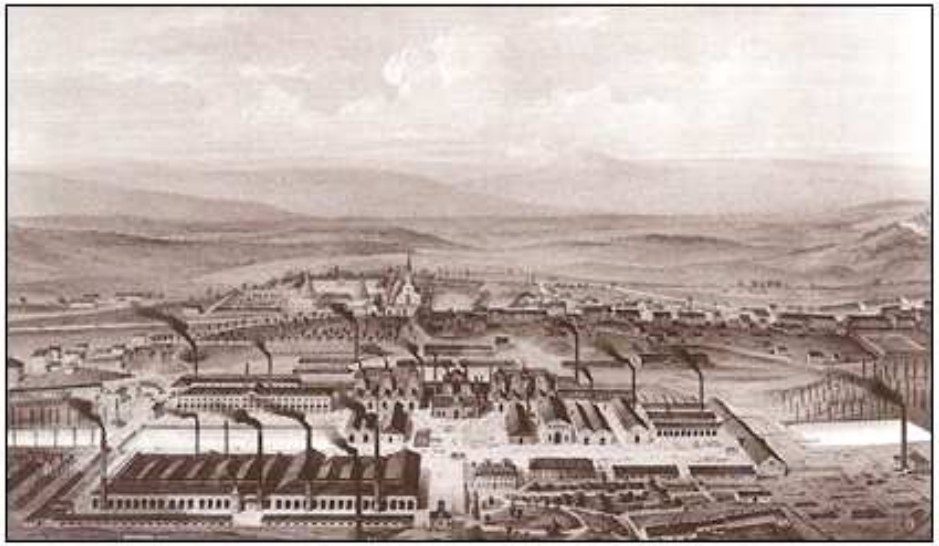

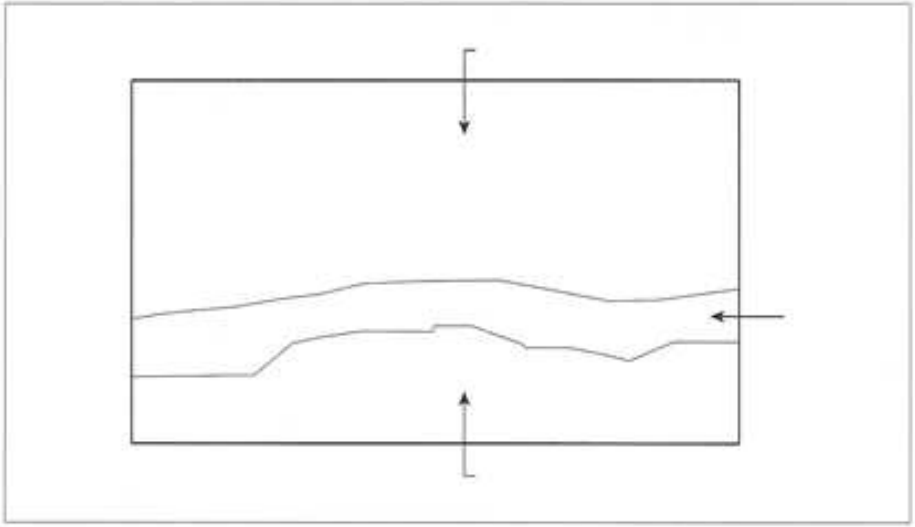

Revenons maintenant à la frise historique.

HIST 3

Les révolutions du XIXème siècle : transports et industries

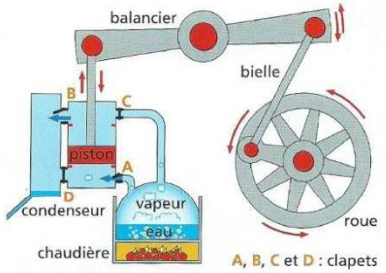

Invention de la **machine à vapeur**

1763

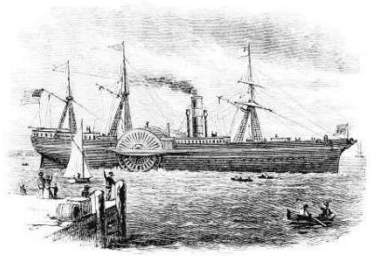

Invention des bateaux **à vapeur**

1850

Développement de **l'industrie**

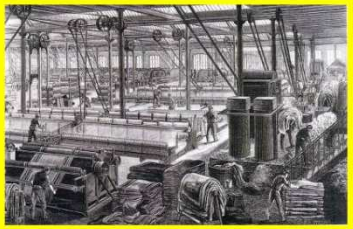

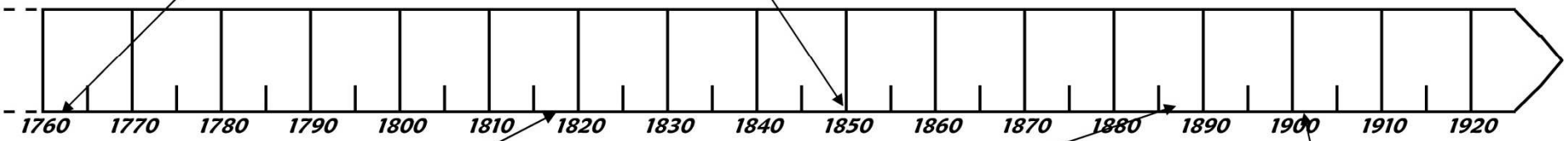

Le XIXème siècle siècle

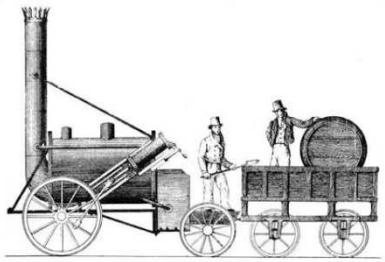

Première **locomotive à vapeur**

1817

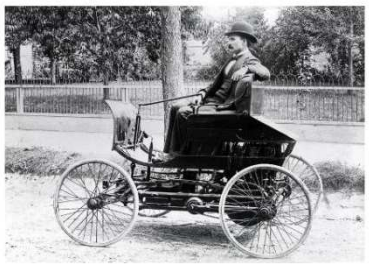

Première **automobile**

1886

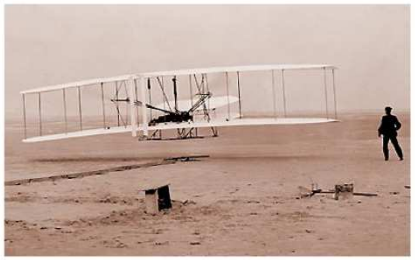

Premier **vol**

1903